TRƯỜNG TIỂU HỌC TÂN BÌNH

CHÀO MỪNG CÁC THẦY CÔ GIÁO VỀ DỰ GIỜ LỚP 2B

TOÁN: LUYỆN TẬP (trang 34)

GVCN: Nguyễn Thị Vân Uyên

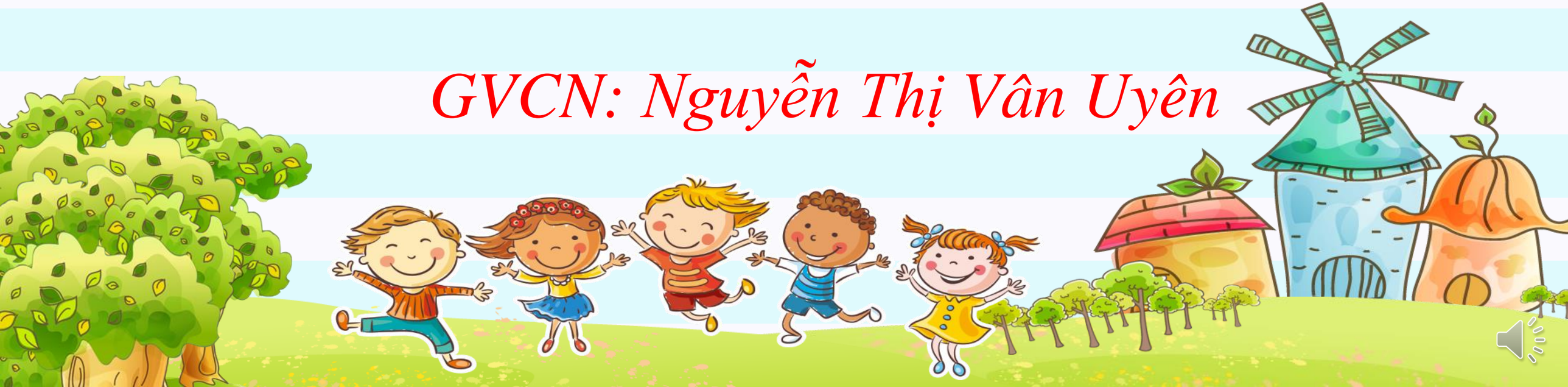

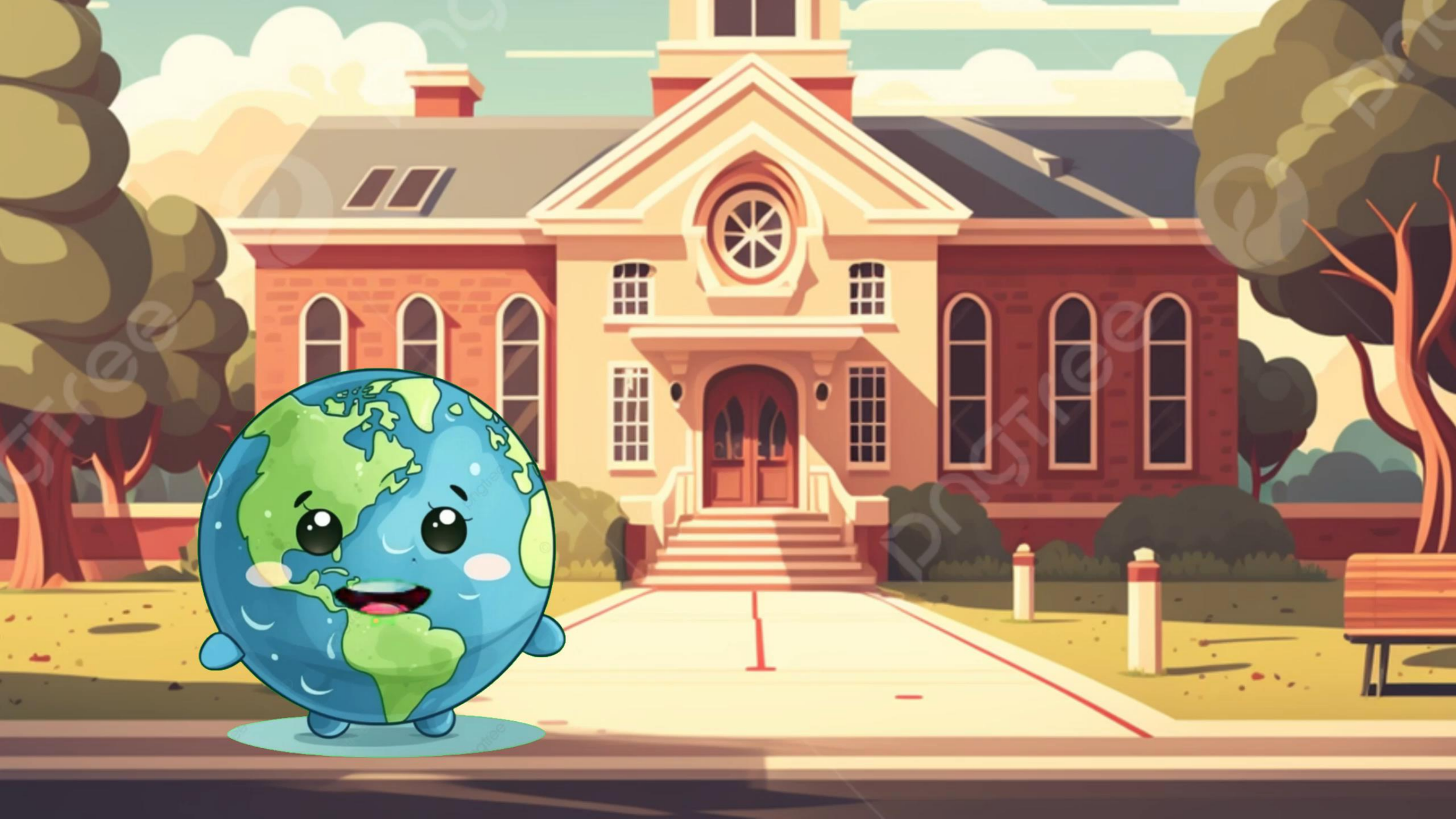

PHIẾU BÀI TẬP

Bài 2: Tính nhẩm

15 – 5 – 2 = ...

16 – 6 – 2 = ...

15 – 7 = ...

16 – 8 = ...

18 – 8 – 1 = ...

18 – 9 = ...

3 Tính:

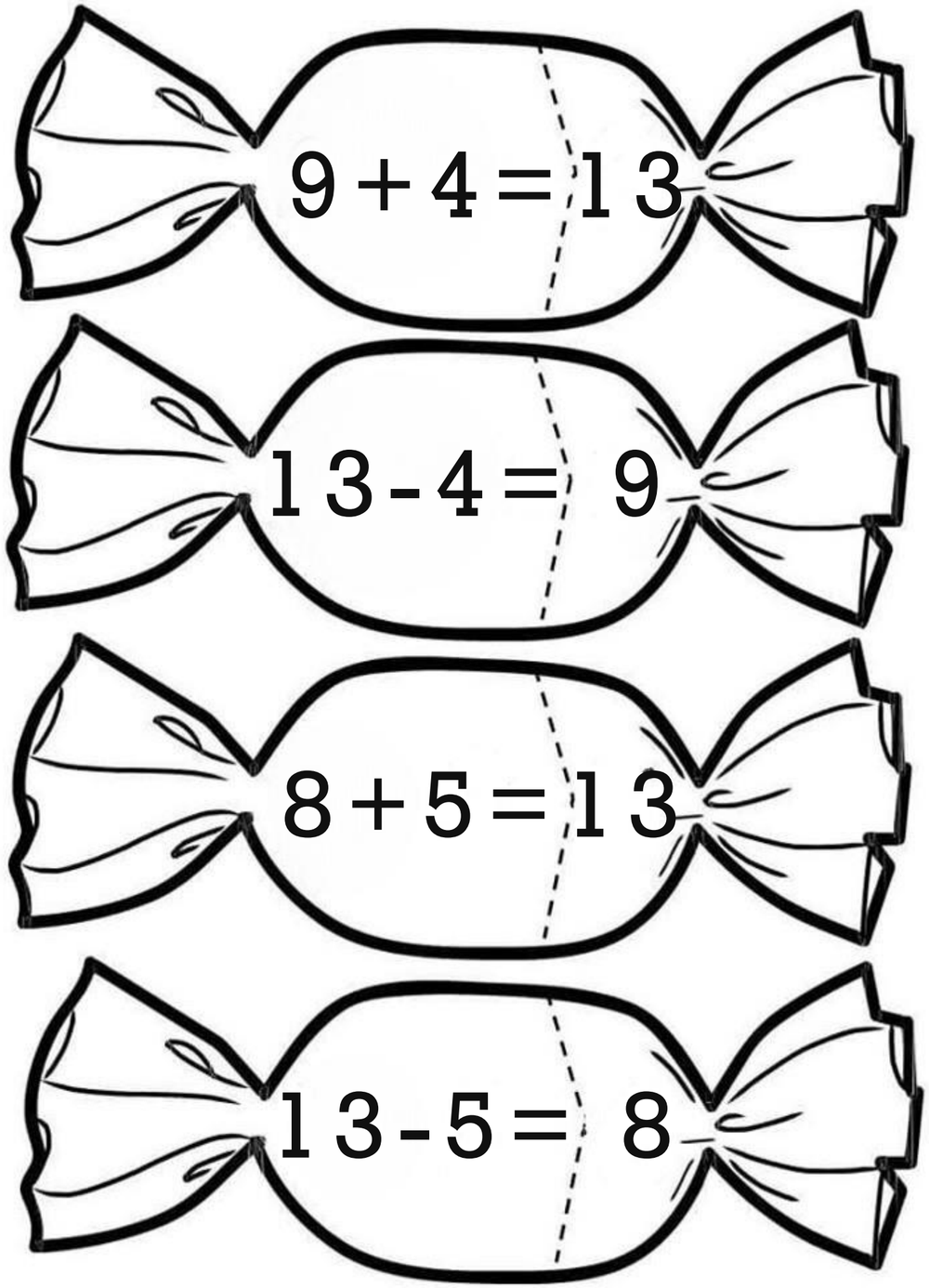

9 + 4	8 + 5	7 + 7
13 – 4	13 – 5	14 – 7

9 + 4 = 13
13 - 4 = 9
8 + 5 = 13
13 - 5 = 8

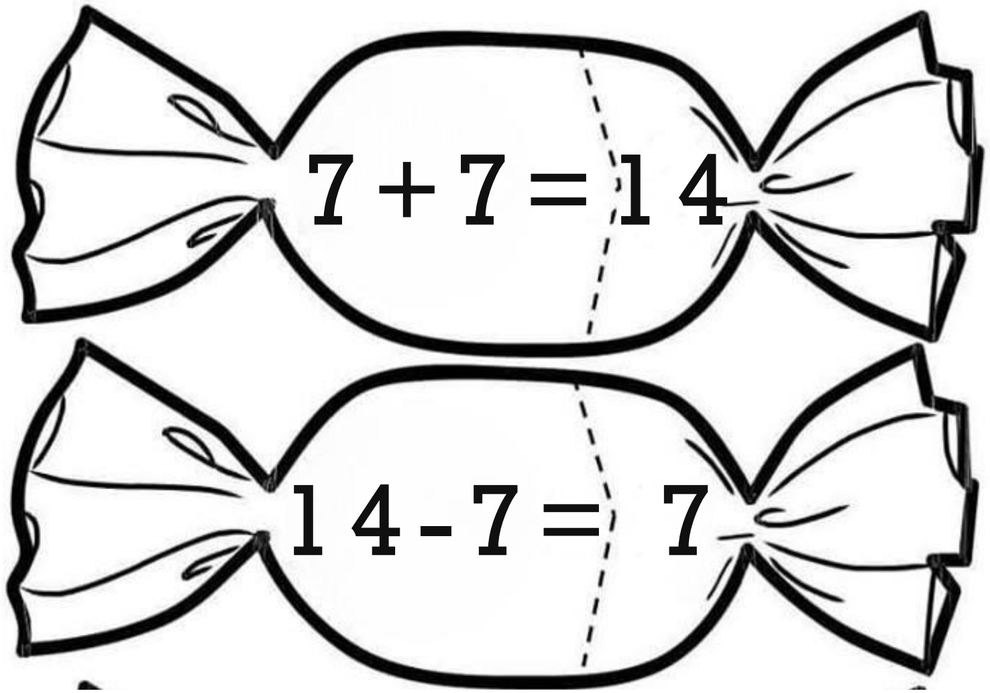
7 + 7 = 14
14 - 7 = 7